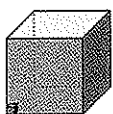
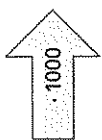



Daten, Grössen und Prozente: 3c Flächen und Volumen

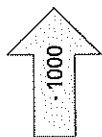
4 Der Kubikdezimeter

Ergänze die Zeichnung:

- Trage in allen drei Richtungen die Seitenlänge des Kubikzentimeter-Würfels 10-mal ab.
- Vervollständige die Zeichnung zum Bild eines Kubikdezimeter-Würfels.



1 cm³



1 mm³