Kongruenzabbildungen: 1b Die Drehsymmetrie

1 Drehfolien

Untersuche die vier Figuren mit Hilfe von Drehfolien und bestimme jeweils den kleinsten Drehwinkel.

Figur 1

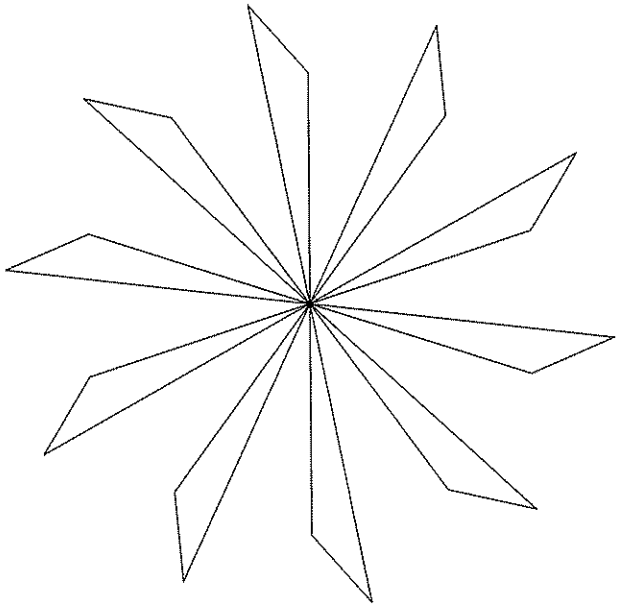

Drehwinkel: .....

Figur 2

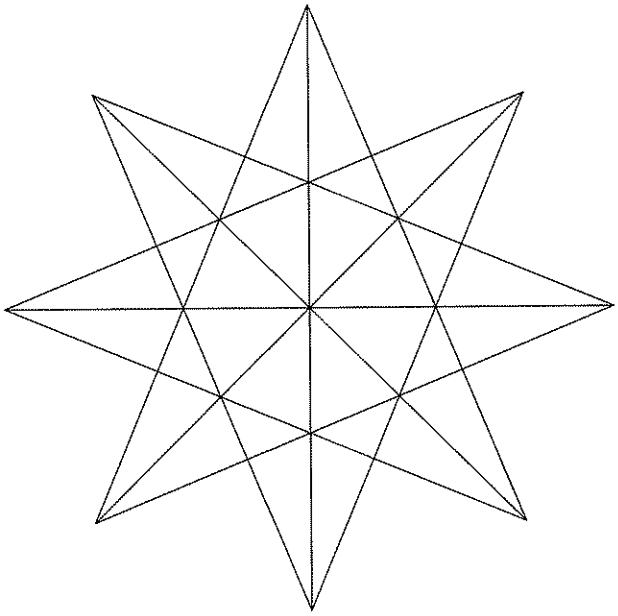

Drehwinkel: .....

Figur 3

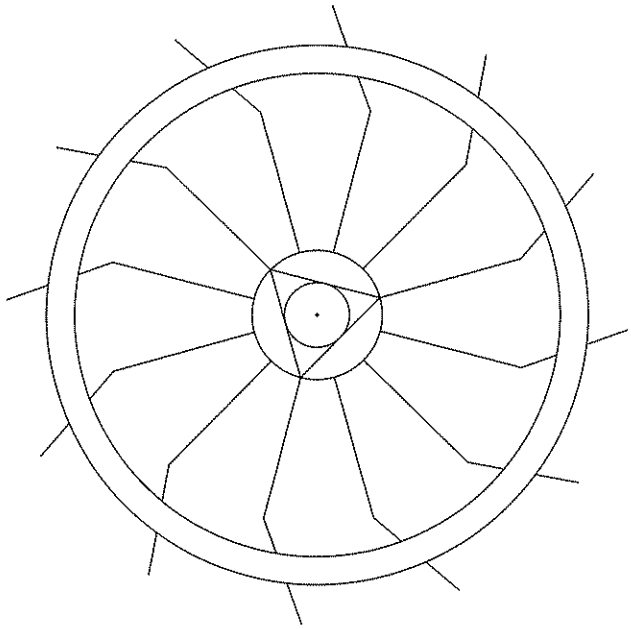

Drehwinkel: .....

Figur 4

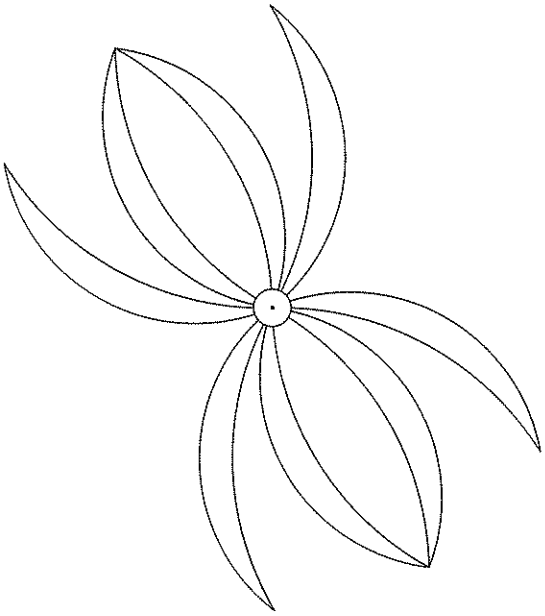

Drehwinkel: .....

© Lehrmittelverlag Zürich